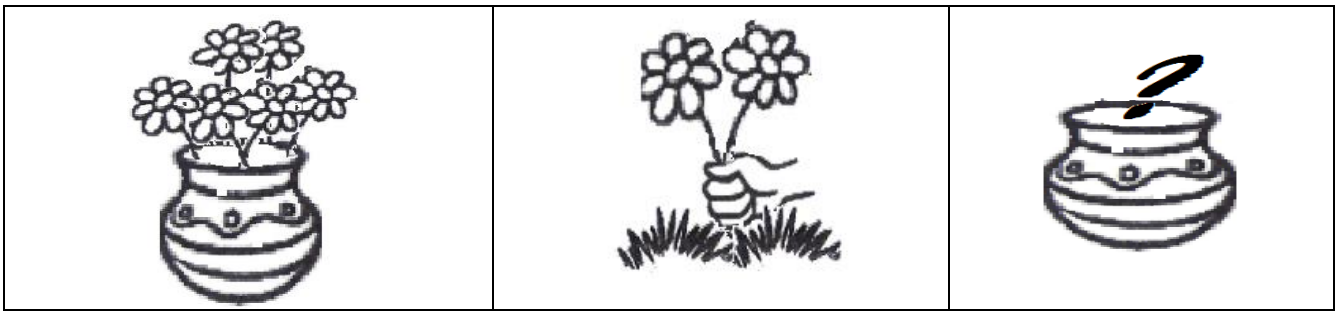

Problème : les fleurs 1

Combien y-a-t-il de fleurs en tout dans le vase ?

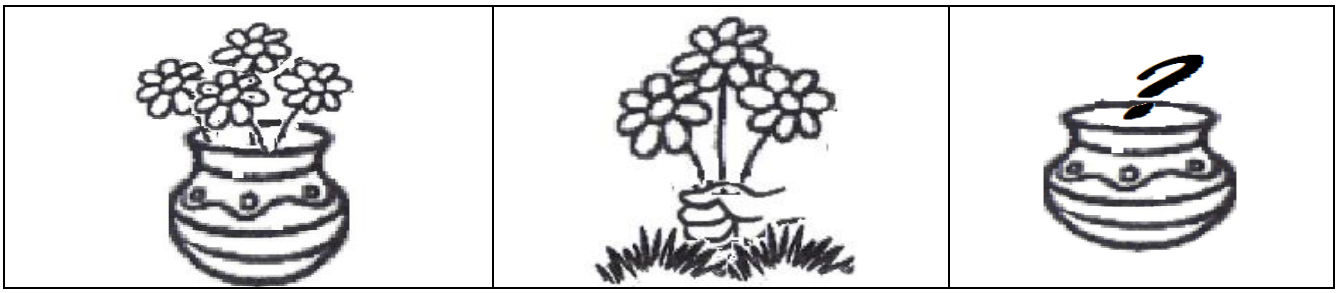

Problème : les fleurs 2

Combien y-a-t-il de fleurs en tout dans le vase ?

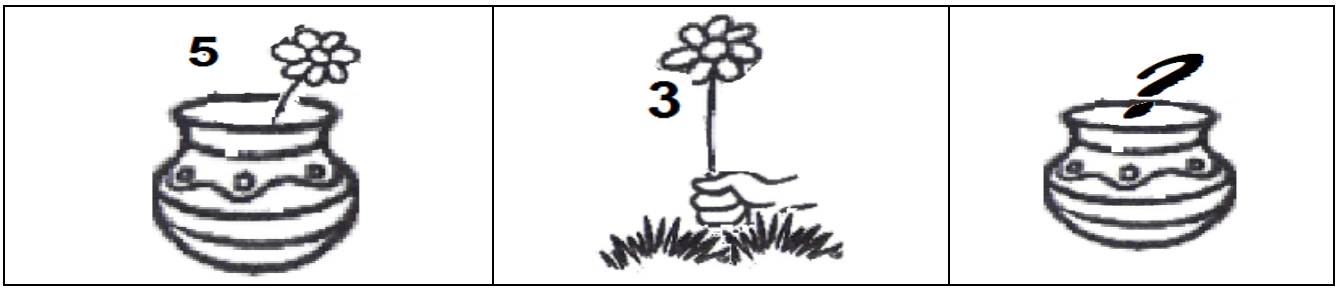

Problème : les fleurs 3

Combien y-a-t-il de fleurs en tout dans le vase ?

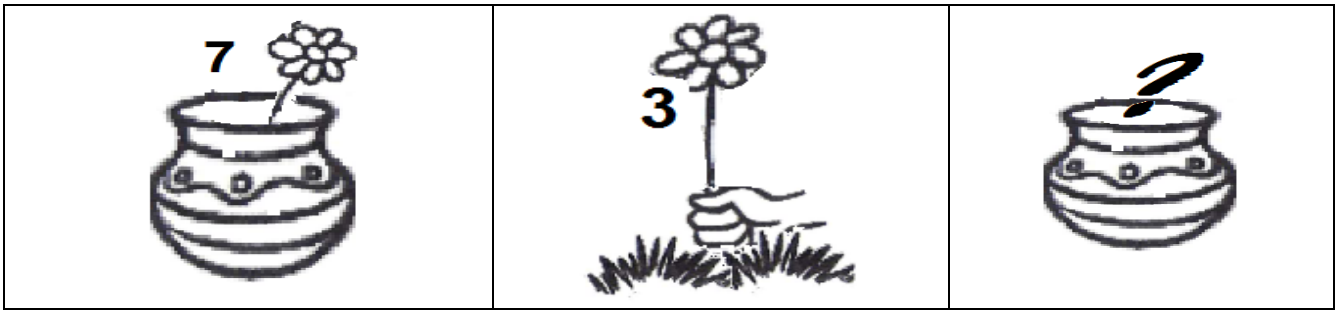

Problème : les fleurs 4

Combien y-a-t-il de fleurs en tout dans le vase ?

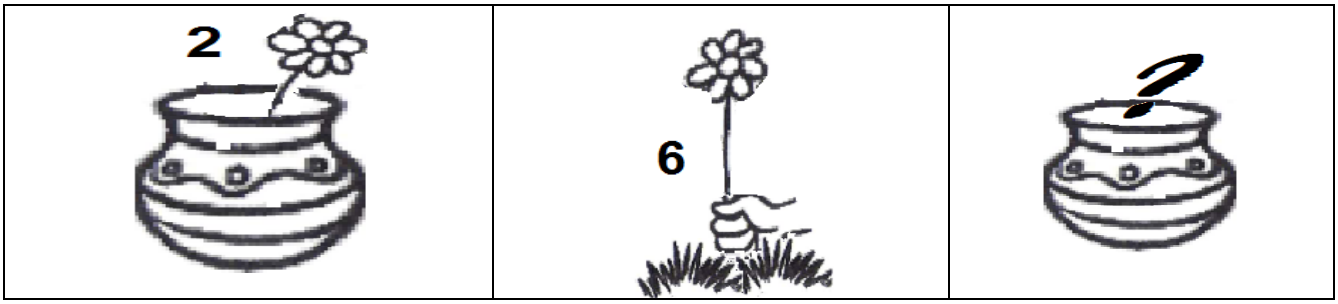

Problème : les fleurs 5

Combien y-a-t-il de fleurs en tout dans le vase ?